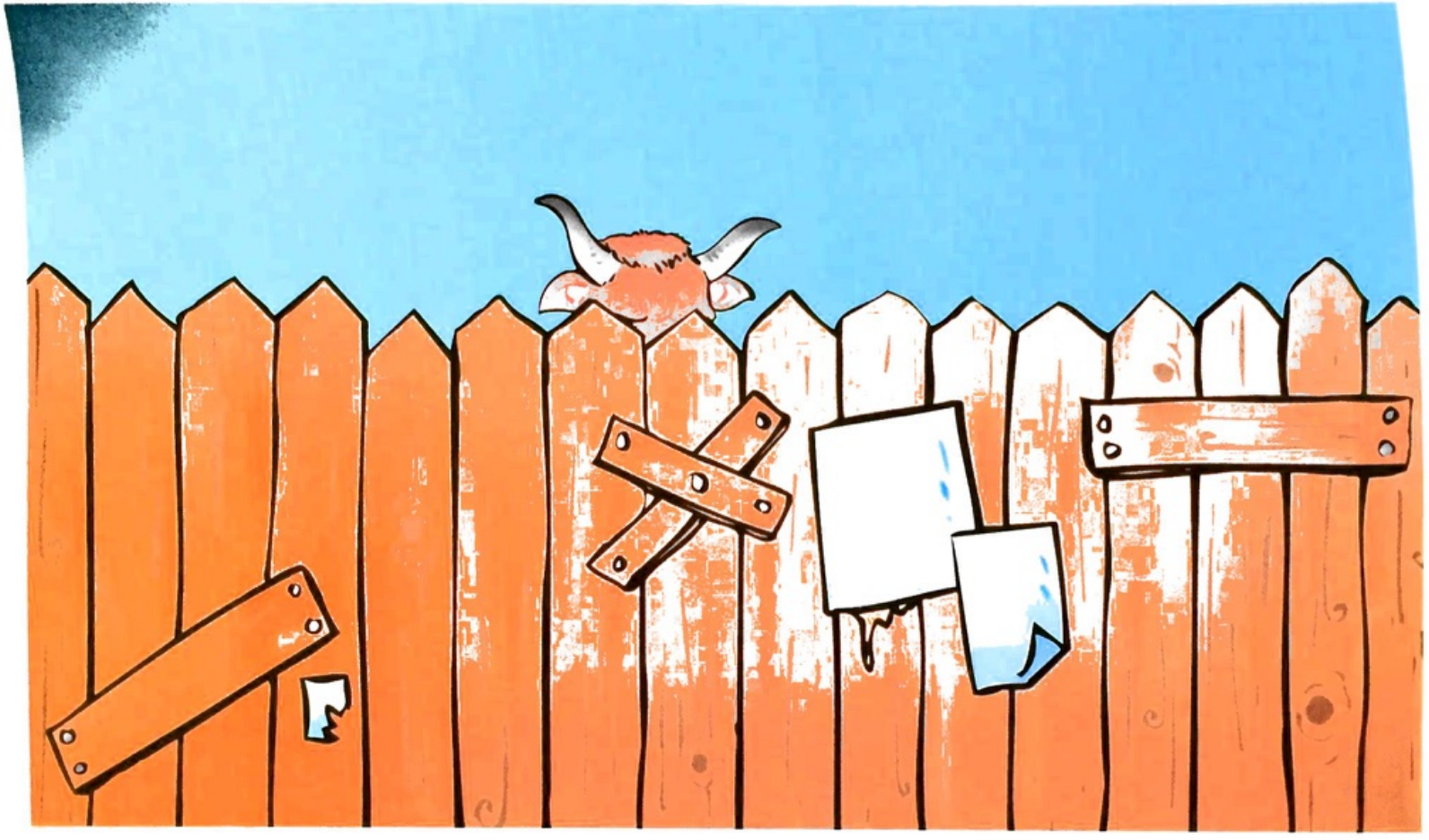

Combien y a-t-il de taureaux cachés derrière la barrière ?

éditions JOCATOP
expert en supports pour l'école

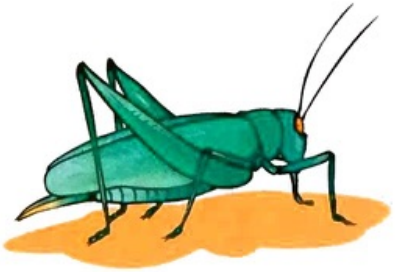

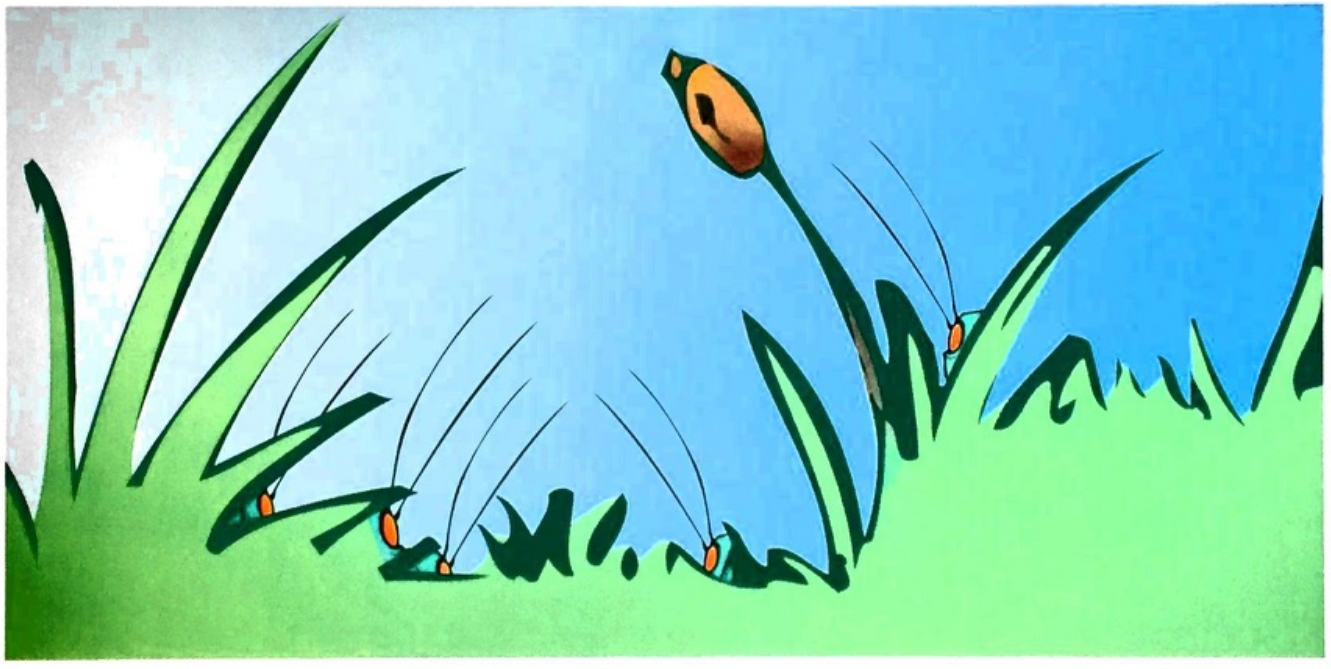

Observe cette sauterelle.

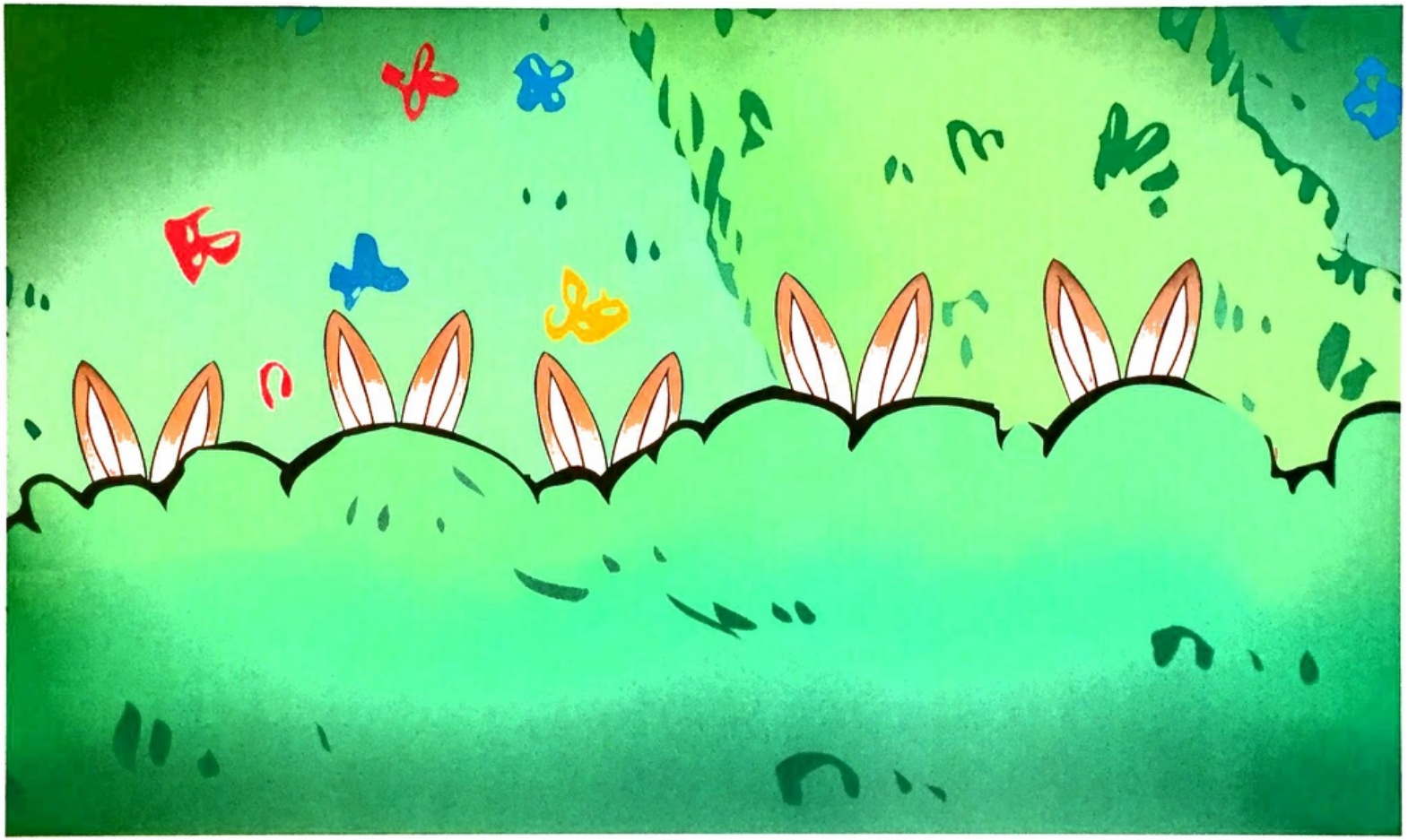

D'après toi,
combien de sauterelles sont cachées dans l'herbe ?

éditions JOCATOP
expert en supports pour l'école

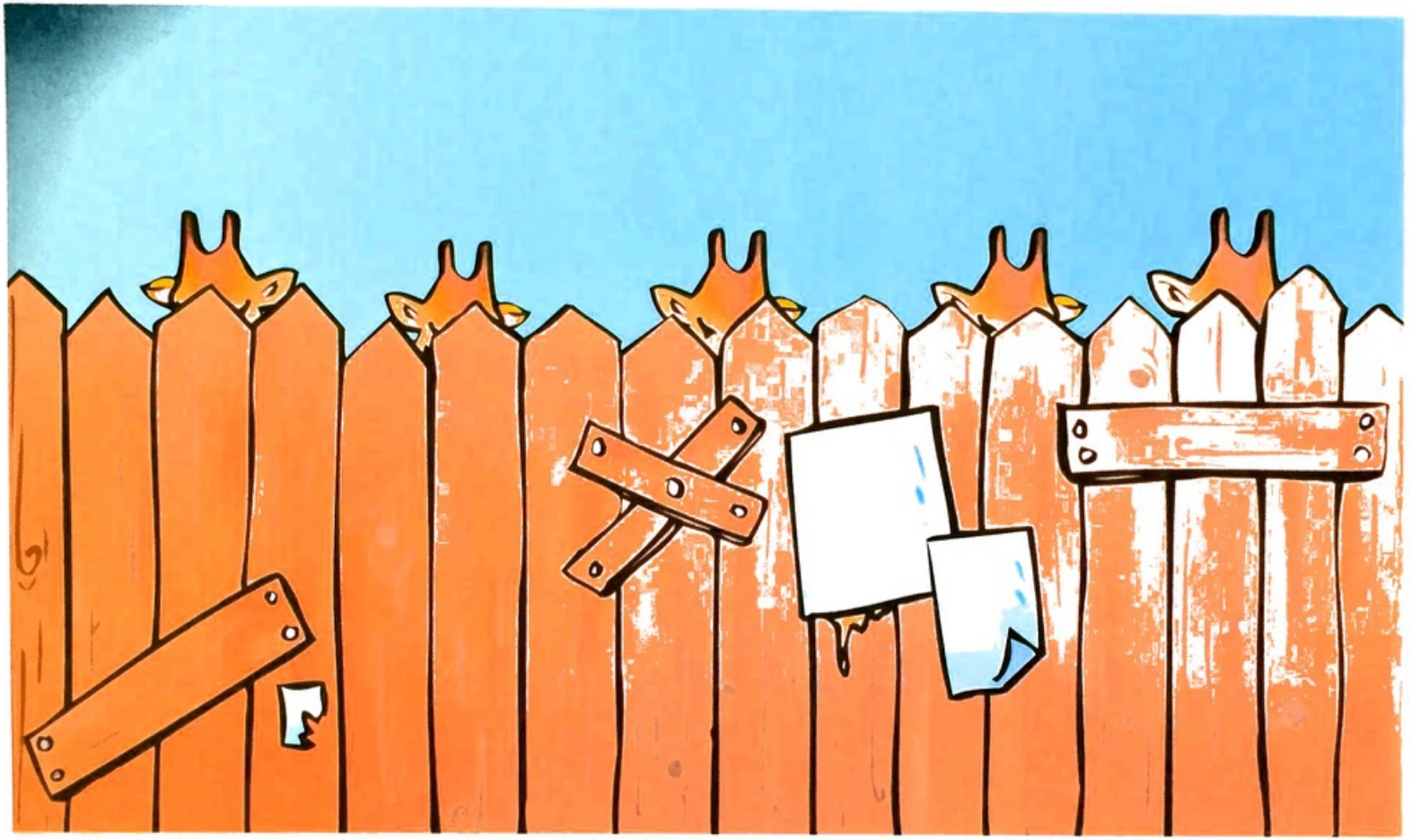

Combien de lapins se cachent derrière la haie ?

éditions JOCATOP
expert en supports pour l'école

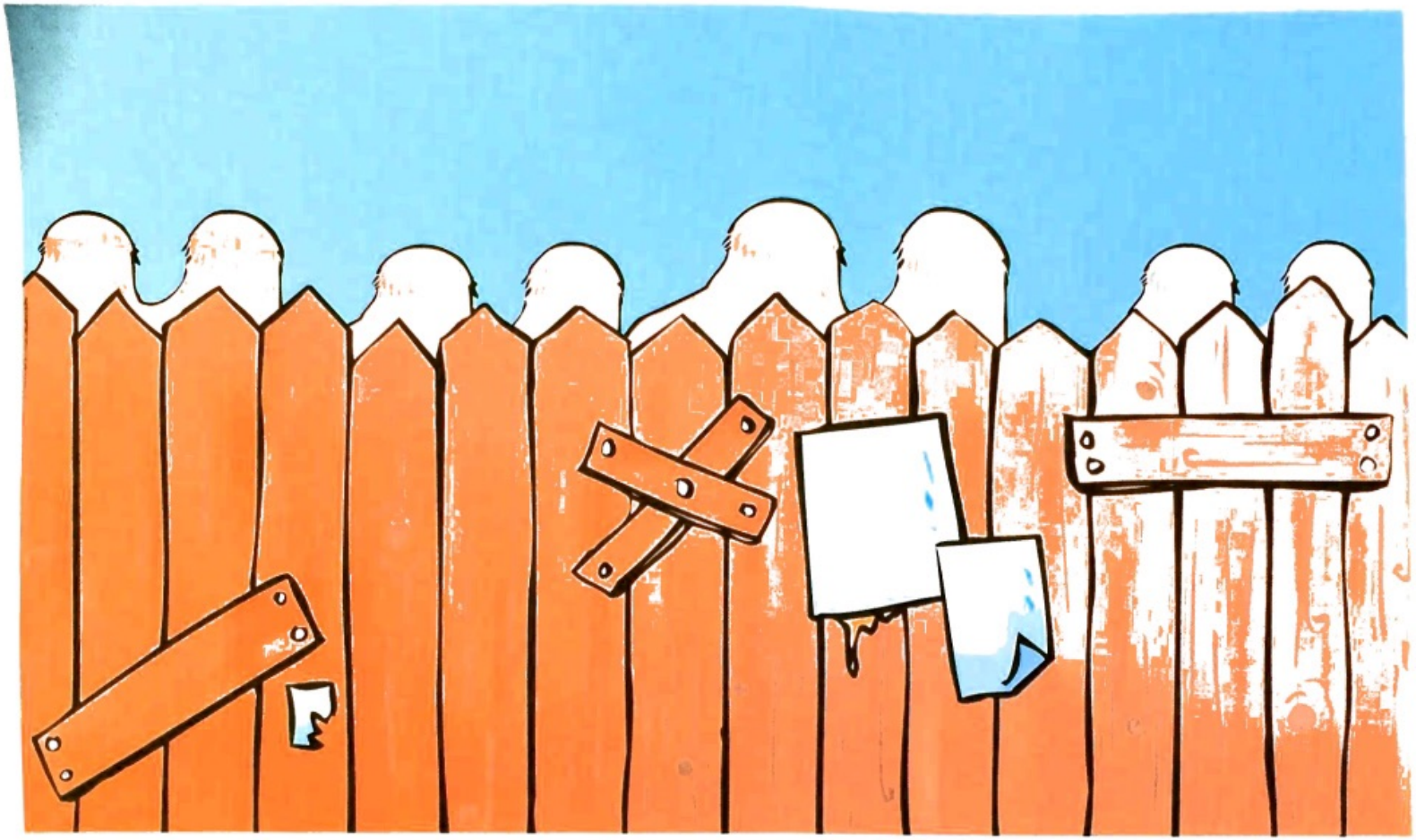

Combien de girafes sont cachées derrière la barrière ?

éditions JOCATOP
expert en supports pour l'école

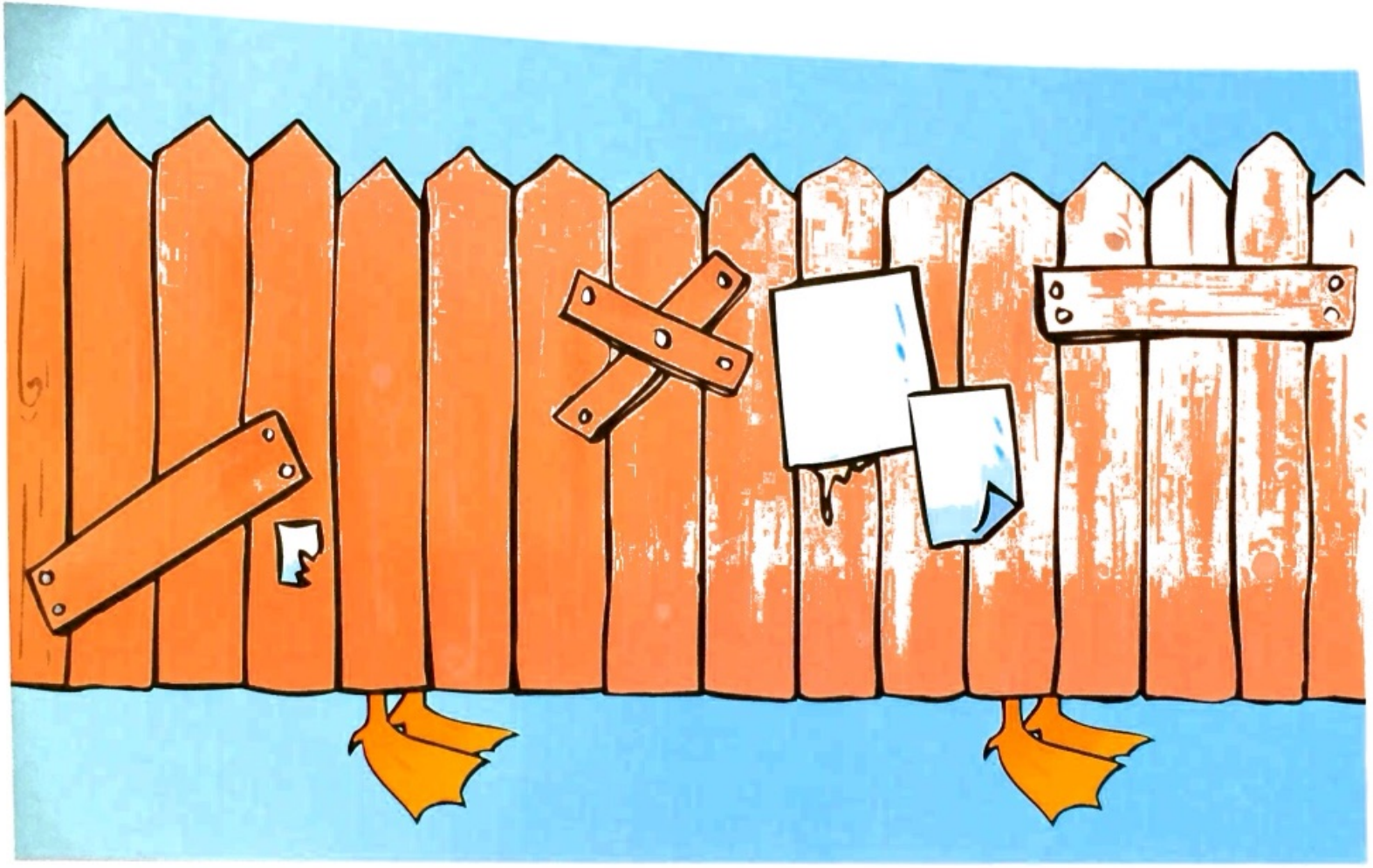

Observe bien les bosses des chameaux.

D'après toi, combien de chameaux sont cachés derrière la barrière ?

éditions JOCATO

Observe bien les pattes des canards.

Combien de canards sont cachés derrière la barrière ?

éditions JOCATOP
expert en supports pour l'école

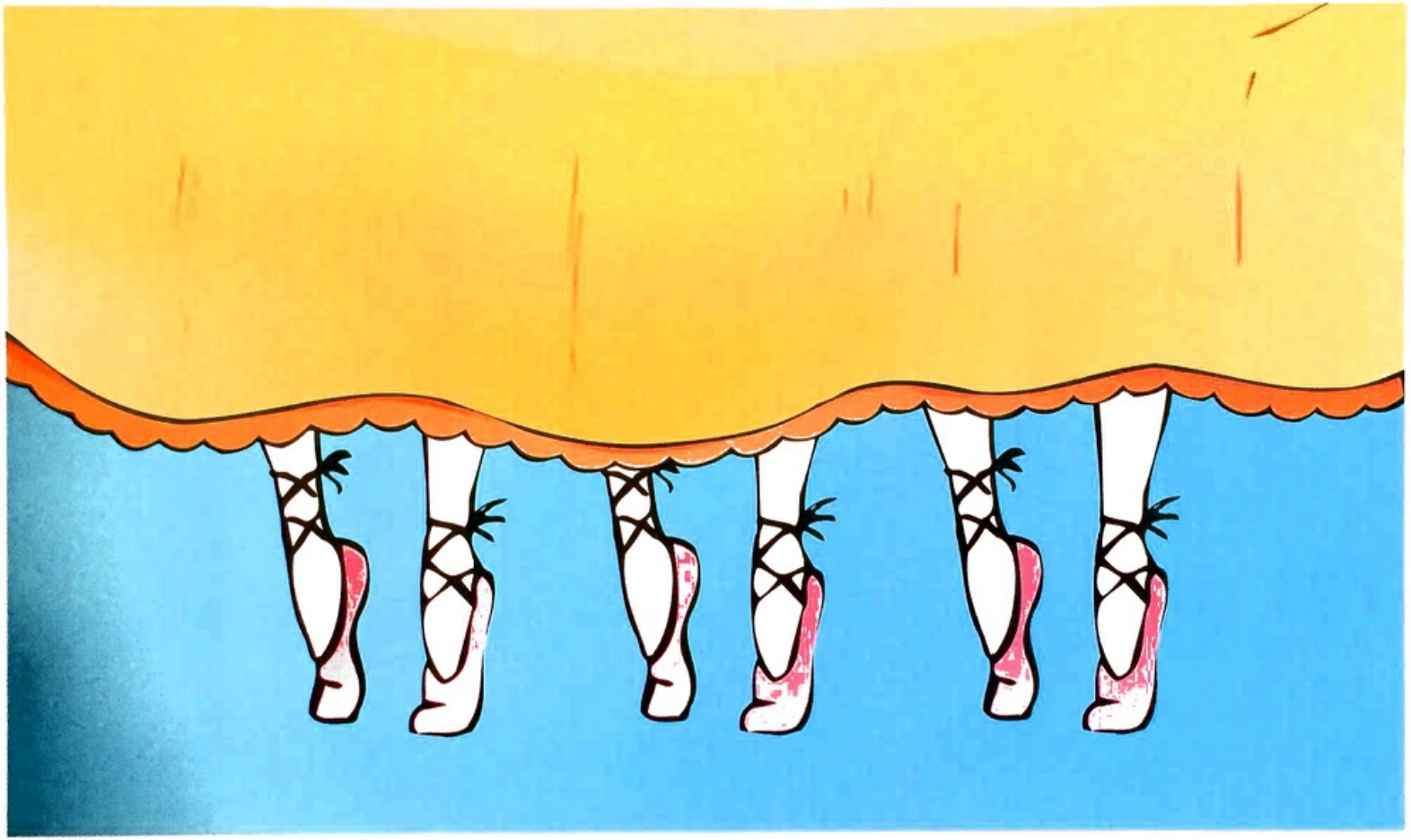

Combien de danseuses sont cachées derrière le rideau ?

éditions JOCATOP
expert en supports pour l'école

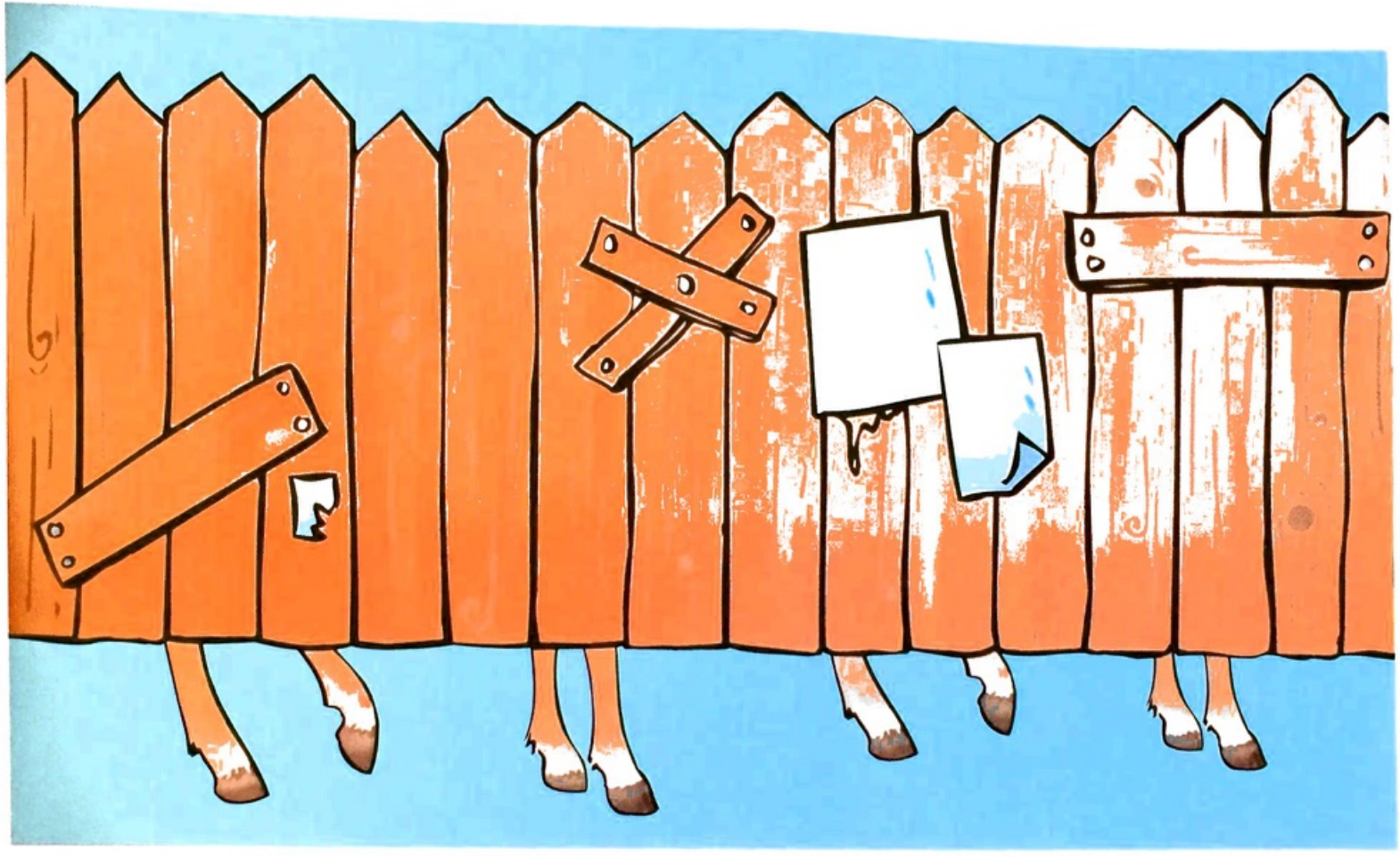

Combien y a-t-il de chevaux cachés derrière la barrière ?

éditions JOCATO
expert en supports pour

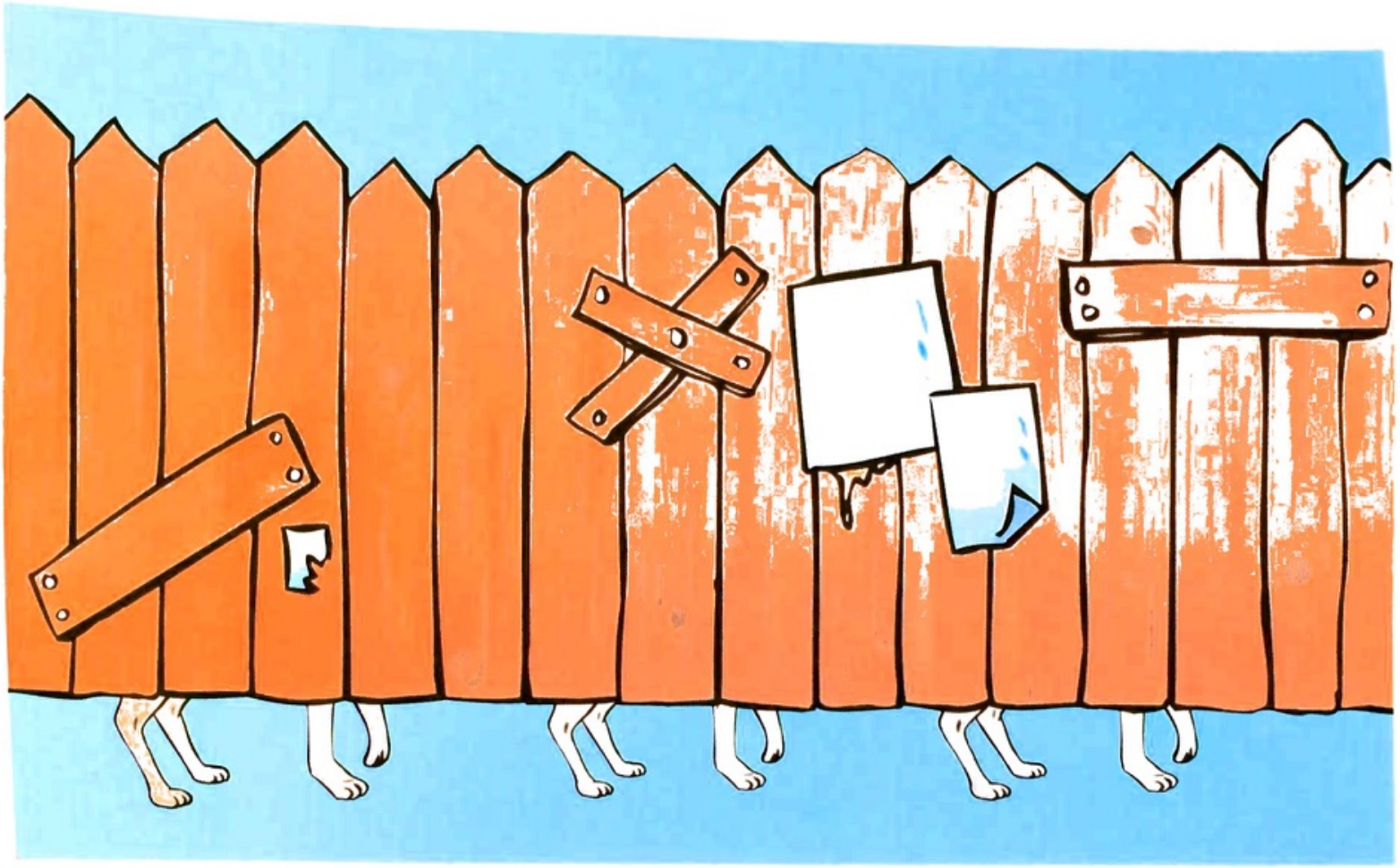

Observe bien les pattes des loups.

D'après toi, combien y a-t-il de loups ?

éditions JOCATOP
expert en supports pour l'école

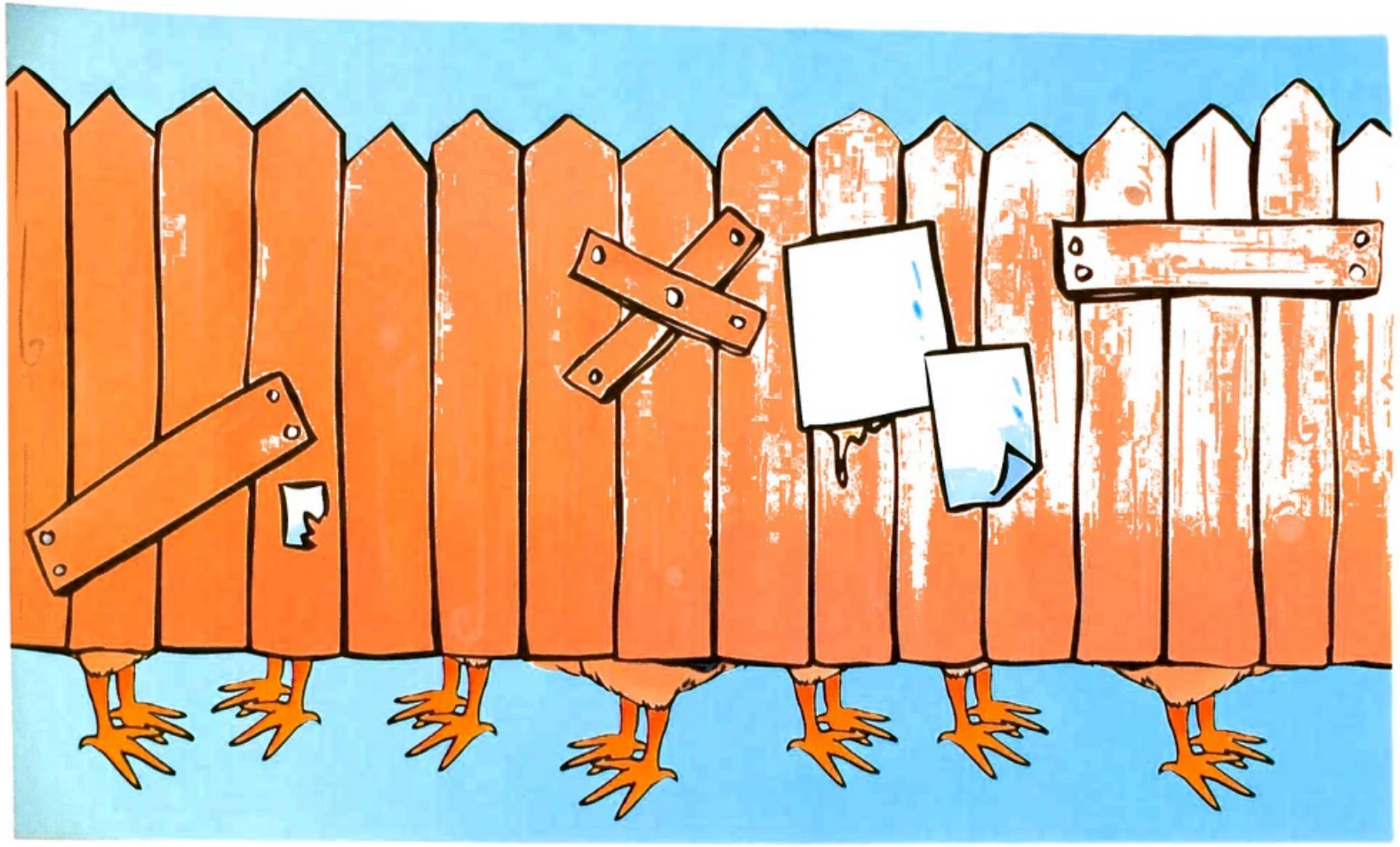

Combien y a-t-il de coqs cachés derrière la barrière ?

éditions JOCATOP
expert en supports pour l'école